Je m'appelle	Date :
Reproduire une figure sur quadrillage, repérer des angles droits, construire un carré	Évaluation 14

1.

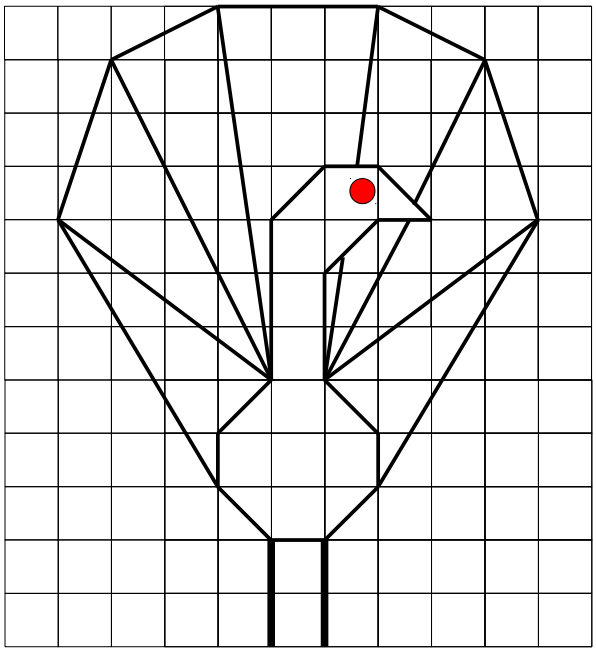

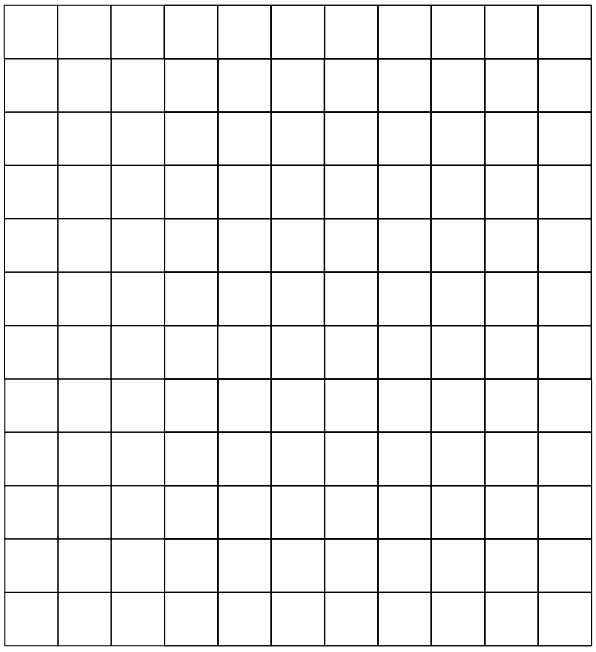

Reproduis la même figure que le modèle sur le quadrillage.

2.

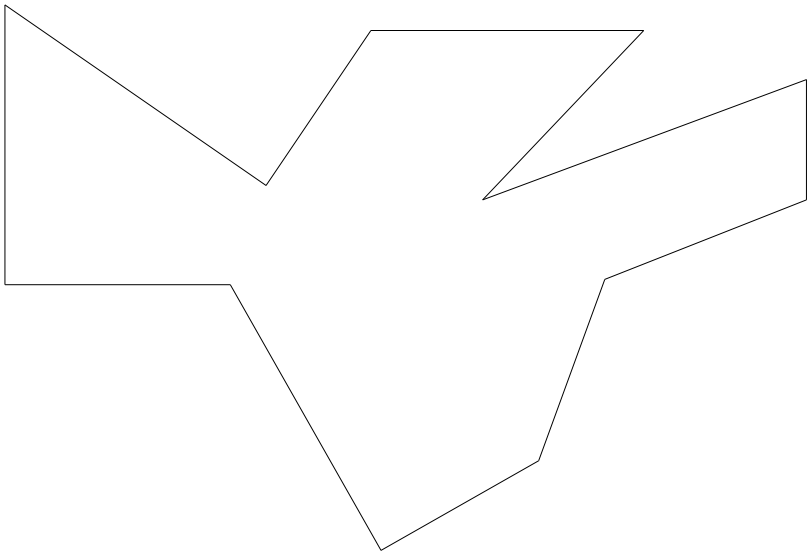

Avec une équerre, cherche les angles droits de la figure et colorie-les en rouge.

3. Construis un carré de 4 cm de côté derrière cette feuille.

4. Trace les segments demandés et mesure ceux qui sont dessinés.

7 cm et 5 mm :

3 cm et 4 mm :

9 cm et 1 mm :

_____ ..... cm et .....mm

..... cm et .....mm

_____

_____ ..... cm et .....mm

5. Lis les heures ci-dessous et complète.

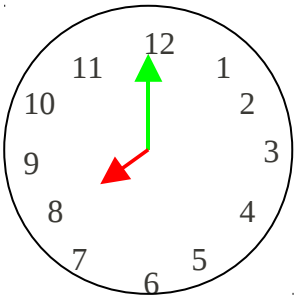

Il est .... heures

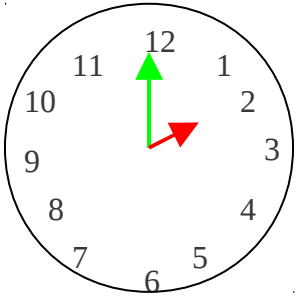

Il est .... heures

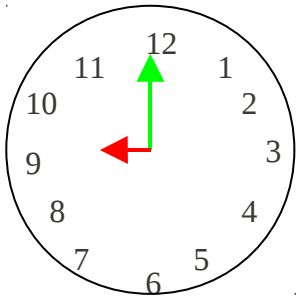

Il est .... heures

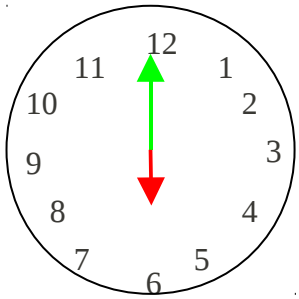

Il est .... heures

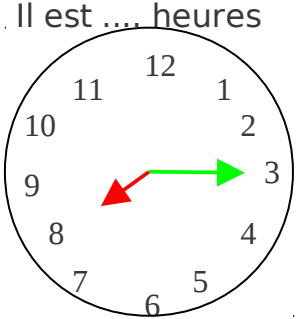

Il est .... heures et .....

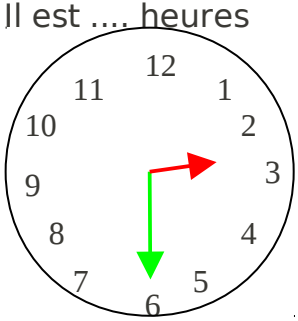

Il est .... heures et .....

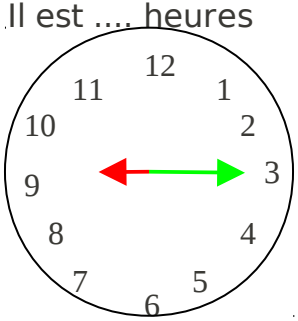

Il est .... heures et .....

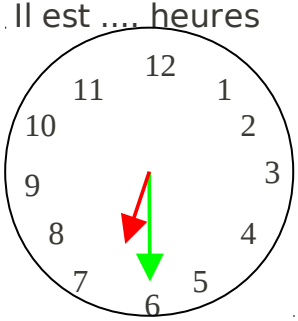

Il est .... heures et .....

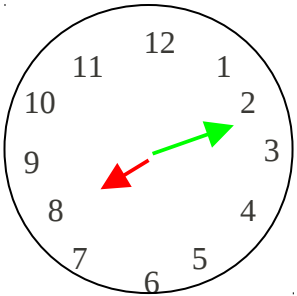

Il est .... heures .....

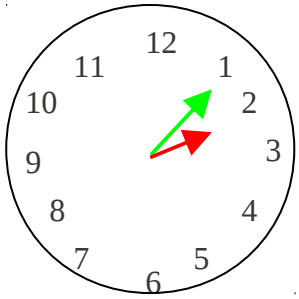

Il est .... heures .....

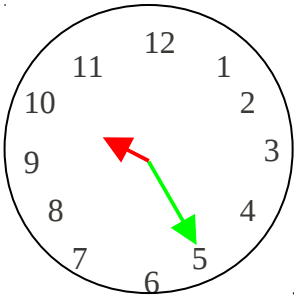

Il est .... heures .....

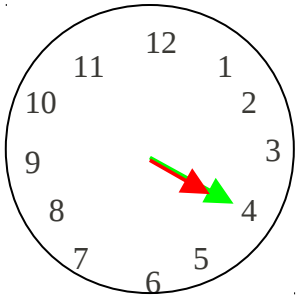

Il est .... heures .....

6. Complète les horloges avec les aiguilles pour faire l'heure indiquée..

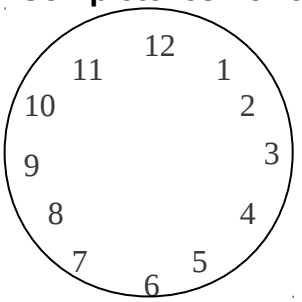

Il est 5 heures

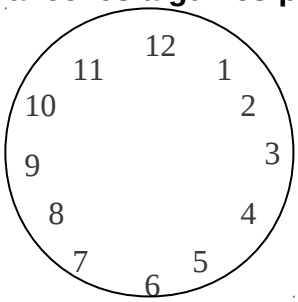

Il est 10 heures

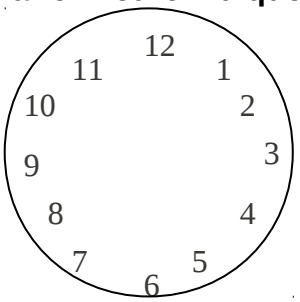

Il est 3 heures

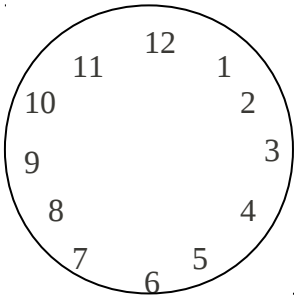

Il est 2 heures

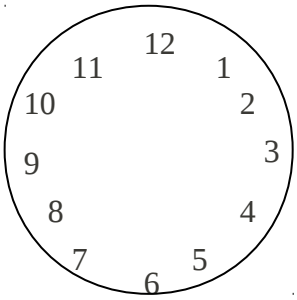

Il est 5 heures et demie

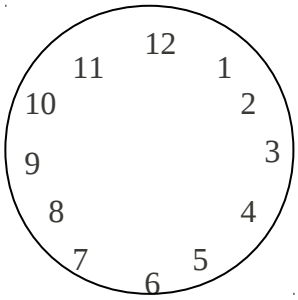

Il est 10 heures et quart

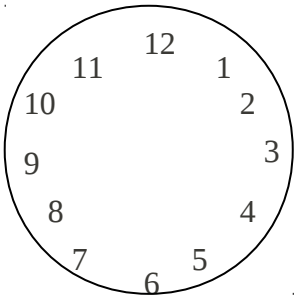

Il est 3 heures et quart

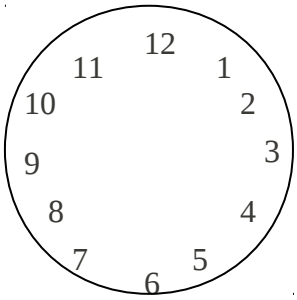

Il est 2 heures et demie